3 ☐

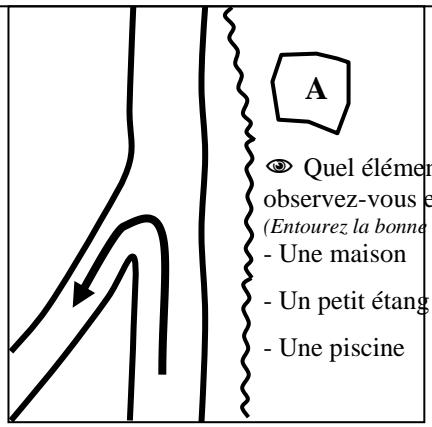

👁 Quel élément aménagé observez-vous en A ?
(Entourez la bonne réponse)
- Une maison
- Un petit étang
- Une piscine

☞ Nous longeons un ruisseau (Le Donnenbach) que l'on devine à droite.

7 ☐

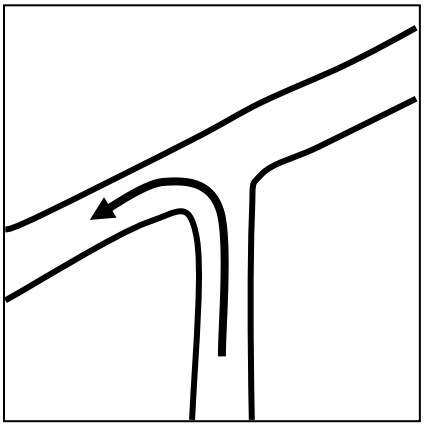

☞ Nous perdons de l'altitude.

2 ☐

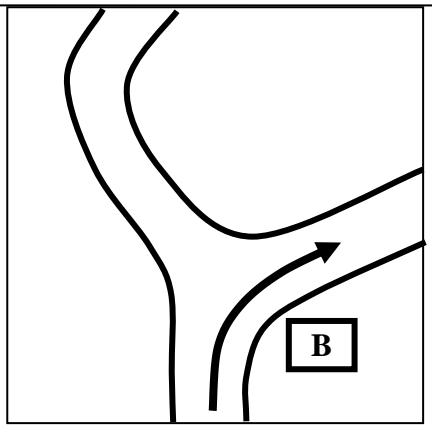

👁 Qu'indique le panneau en B ? ……..
……..

6 ☐

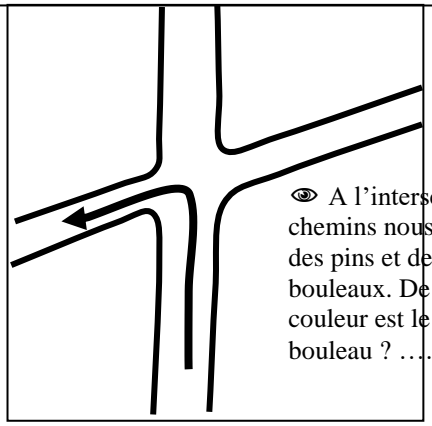

👁 A l'intersection des chemins nous voyons des pins et des bouleaux. De quelle couleur est le tronc du bouleau ? ……

☞ Nous prenons encore de l'altitude

1 ☐

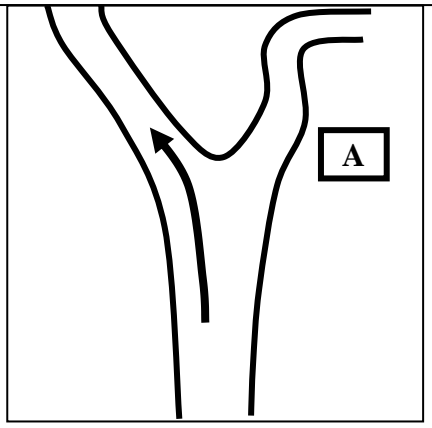

☞ Nous empruntons le chemin de sable rouge.

👁 Qu'indique le panneau en A : ……...

5 ☐

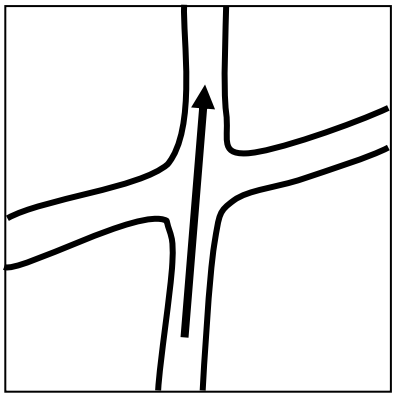

☞ Nous prenons encore de l'altitude.

Rando-Guide Donnenbach
Départ de la MER
(Maison de l'Eau et de la Rivière)

Ecole: .....

Equipe: .....

Heure d'arrivée: .....

Heure de départ:.....

Temps:.....

4 ☐

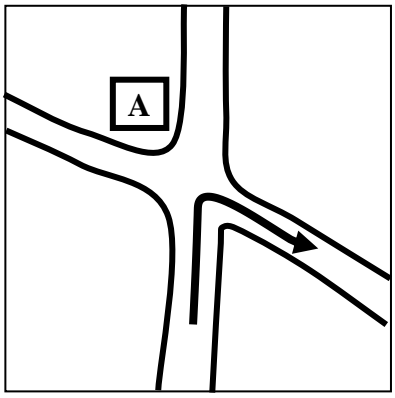

☞ Nous prenons de l'altitude.

👁 Dessine le symbole qui figure sur l'arbre en A : ……

11 ☐

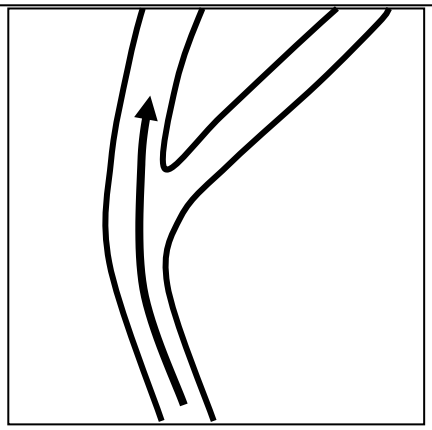

1560 m

15 ☐

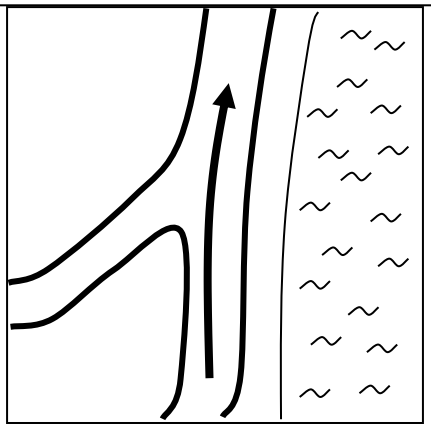

2500 m

Tout droit et vous voilà à la MER !!!

10 ☐

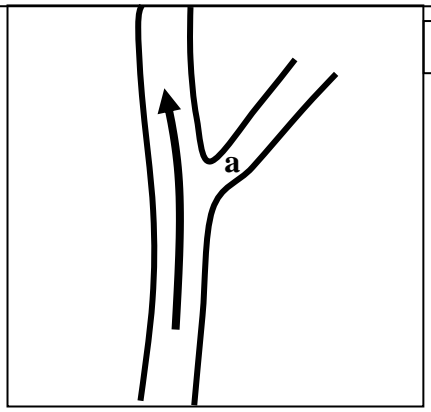

1450 m

Quels sont les 2 éléments naturels posés au sol en **a** ?

Nous perdons brusquement de l'altitude.

14 ☐

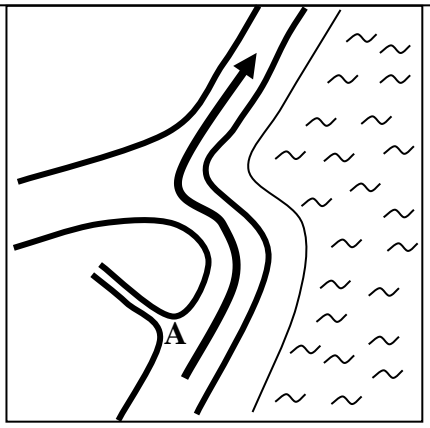

2340m

A gauche et à droite du petit sentier en A, les arbres sont-ils de la même espèce? Oui ou non? ……

9 ☐

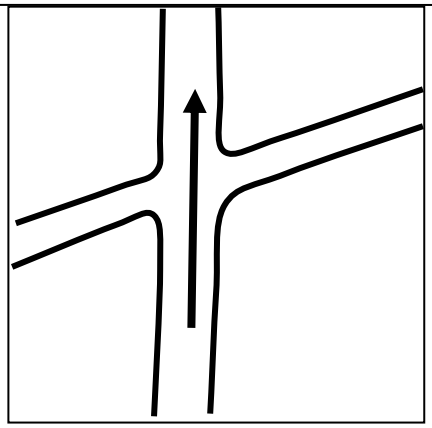

1170 m

Nous continuons à perdre de l'altitude.

13 ☐

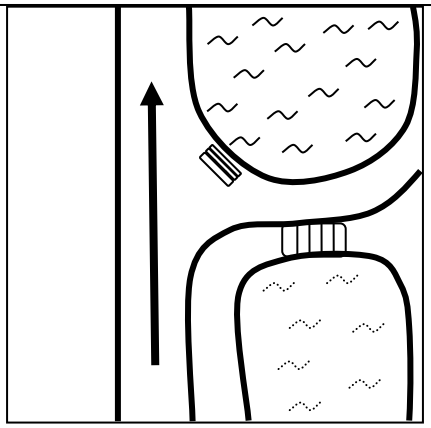

1980 m

Nous passons à côté d'un bassin qui peut être asséché, puis nous longeons l'étang du Donnenbach jusqu'à l'arrivée.

8 ☐

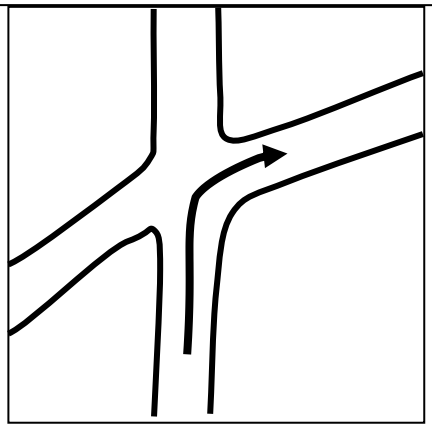

1100 m

Nous perdons encore de l'altitude.

12 ☐

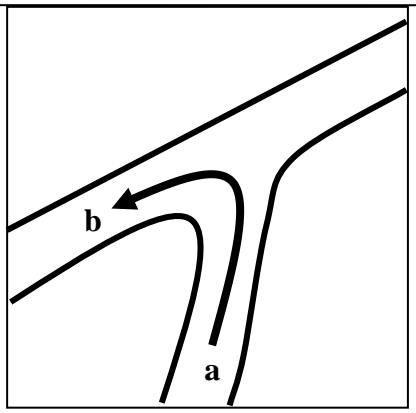

1680 m

Quelle différence observez-vous entre la nature du sol en a et celle du sol en b ?

a : …… b : ……